Défi 6

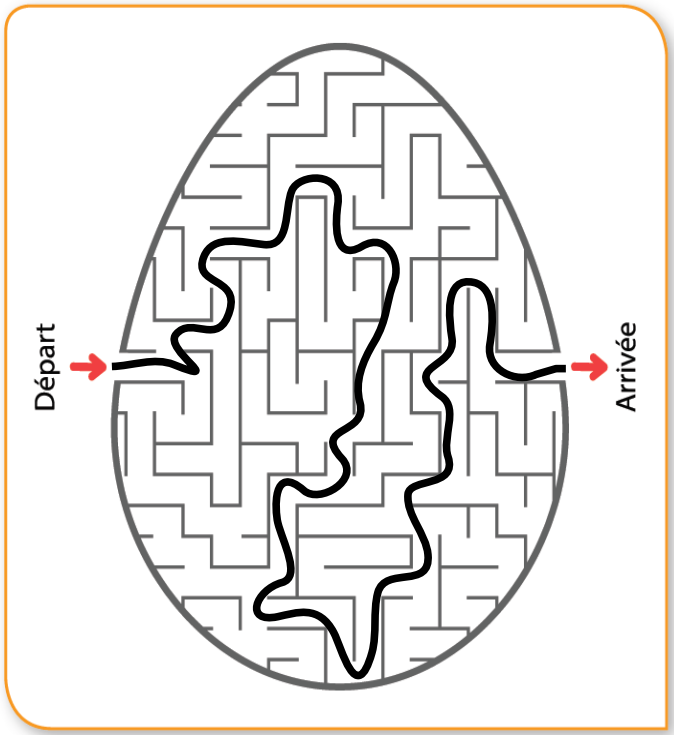

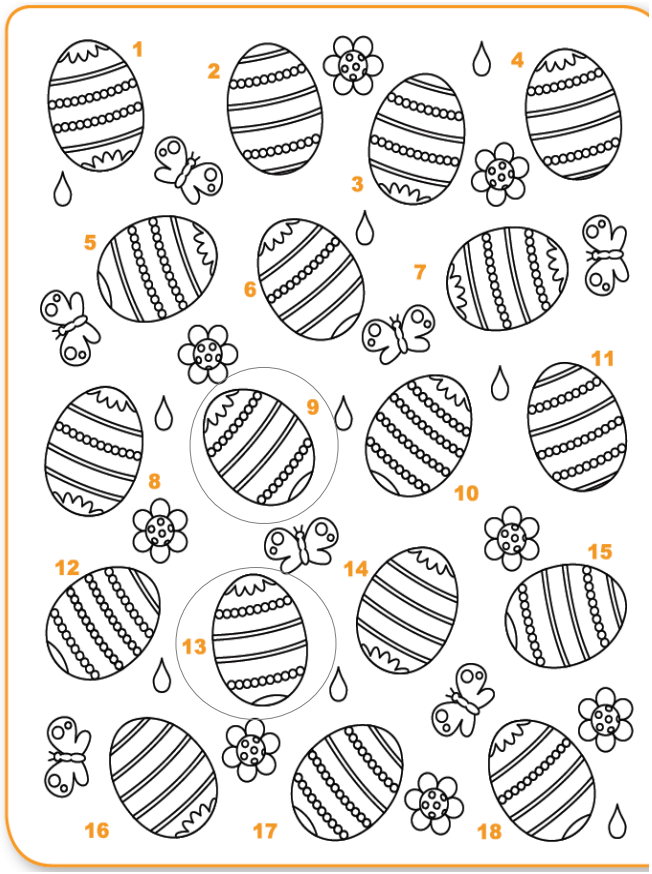

Retrouve ton chemin dans le labyrinthe.
Ensuite, trouve les 2 œufs identiques.

Défi 7

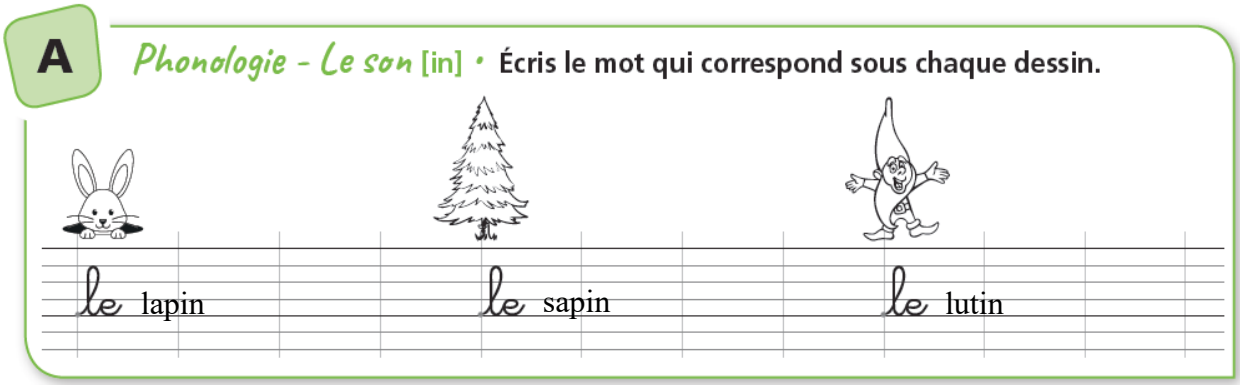

Défi 8

A

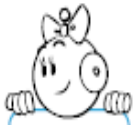

Calcul · Chaque case est la somme des deux cases qui se trouvent au-dessous. Complète la pyramide.

		20			16			24
	10	10		8	8		12	12
5	5	5	3	5	3	6	6	6

B

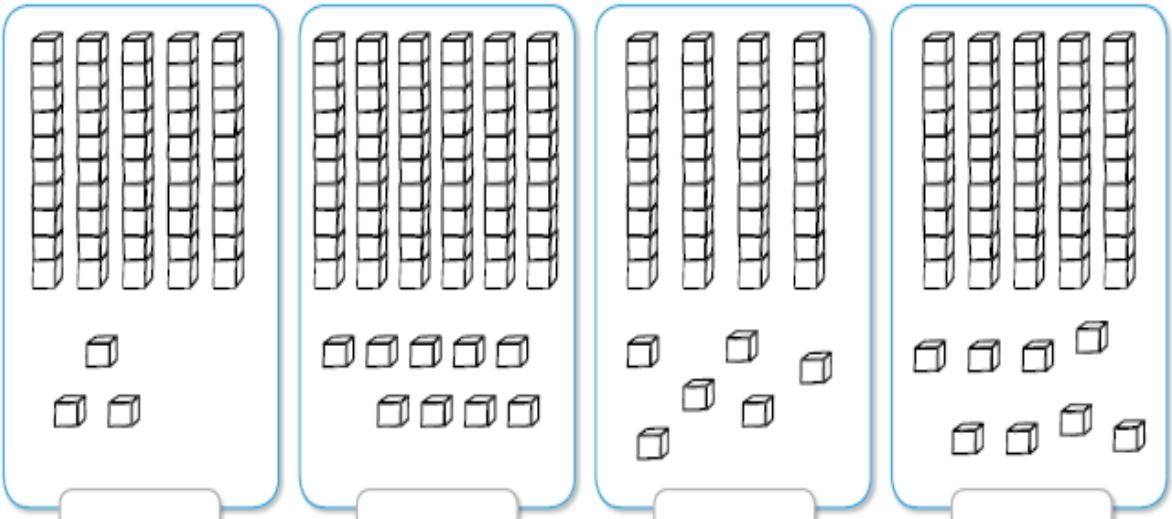

Numération · Écris le nombre qui correspond à chaque étiquette.

53 69 46 58

C

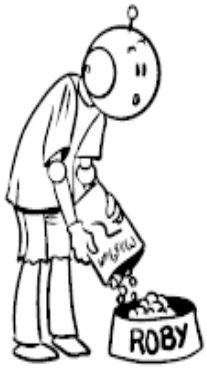

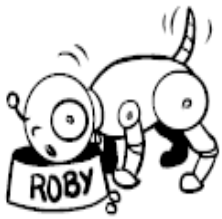

Résolution de problème · Tirobot donne 15 croquettes à son chat.
Le chat mange 4 croquettes. Combien de croquettes reste-t-il dans la gamelle ?

Ta recherche :

15 – 4 = 11

Il reste 11 croquettes dans la gamelle.

Recopie : _____